「比例のグラフ」の書き方をわかりやすく解説（ｘ軸・ｙ軸とは）

比例のグラフの書き方を確認しよう

どうして比例のグラフの書き方を学習するの？

これまでたくさん比例の学習をしてきて、比例って、ｘとｙがどういう関係のことをいうのかが分かってきたね。

今度は、「比例のグラフ」の書き方を学習するよ。

グラフは、関数（ｘとｙという２つの数がどういう関係か）を「見てすぐに分かりやすいように」したもの。

みんなも、たとえばアンケートの結果を確認するときに、ただ数字で「〇〇70％で、✖✖は30％でした」って言われるより、円グラフとかで描いてあるほうがぱっと見て「〇〇のほうが✖✖より明らかに多い！」って分かりやすくなったりするよね。

比例の関係も、「ｘがこれだけ増えると、ｙもこれだけ増える」というのがグラフになっているともっと分かりやすくなるんだ。

より分かりやすく伝えるために、そしてグラフからよりたくさんのことを読み取れるようになるために、「比例のグラフ」の書き方を勉強するんだね。

比例のグラフを書けるようになるには、まず「ｘ軸・ｙ軸・原点・座標」という言葉の意味を知らないとなので、言葉の説明をしてから、実際にグラフを書く練習をしていこう。

ｘ軸・ｙ軸（座標軸）とは
グラフを書くときに絶対に知らなくてはいけないのが、ｘ軸とｙ軸。

© 2019- ゆみねこの教科書

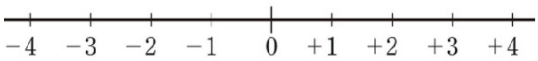

今までは数直線といったら、次のような横軸だけだったけど、比例のグラフでは縦軸も混ざってくるよ。

なぜなら、そう。比例は、「ｘとｙの２つの数の関係」だからだね。
数直線がひとつだけだと、２つの数の関係は表せないんだ。

比例のグラフでは、「ｘの数字がいくつかを表す直線（横向き）」と、「ｙの数字がいくつかを表す直線（縦向き）」の２つの数直線を使うんだよ。

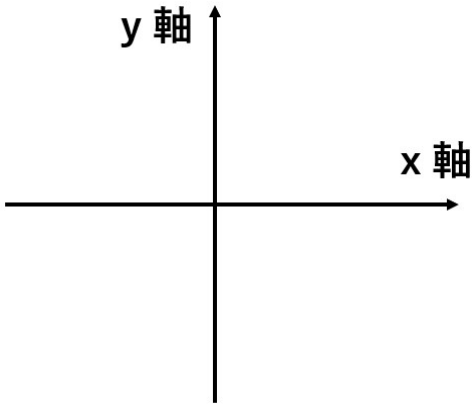

この「ｘを表す横軸（横向き）の数直線」のことを「ｘ軸」、
「ｙを表す縦軸（縦向き）の数直線」のことを「ｙ軸」というよ。
そして、ｘ軸とｙ軸のことを合わせて「座標軸」と呼ぶよ。
※「座標」という言葉は、あとでまたくわしく説明するので安心してね。

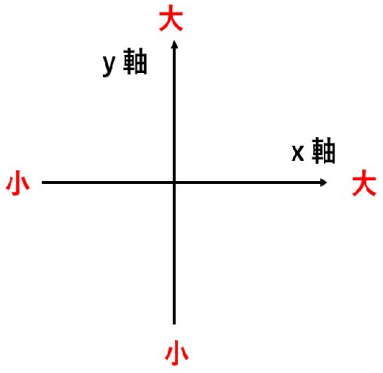

数直線の学習でもやったと思うけど、横の数直線（ｘ軸）では、右に行けばいくほど、数字が大きくなったね。

同じように縦の数直線（ｙ軸）は、上に行けばいくほど、数字が大きくなるよ。

© 2019- ゆみねこの教科書

イメージにすると次のような感じ。

原点とは

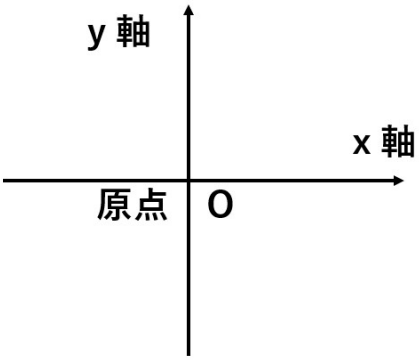

「原点」とは、「ｘ軸」と「ｙ軸」が交わるところのことだよ。

原点はいわば「スタート地点」。
ｘ軸なら原点から右側が正の数、左側が負の数になっているよ。
ｙ軸なら原点から上側が正の数、下側が負の数になっているよ。

原点はアルファベットを使って「O（オー）」で表すよ。
「0（ゼロ）」ではないので、覚えておこうね。
英語の「オリジン（origin）」の頭文字なんだ。

© 2019- ゆみねこの教科書

「比例のグラフ」ポイント

・横の数直線のことを「ｘ軸」といい、右に行けばいくほど数値は「大きく」なる
・横の数直線のことを「ｘ軸」といい、右に行けばいくほど数値は「大きく」なる
・ｘ軸とｙ軸両方合わせて「座標軸」と呼ぶ
・ｘ軸とｙ軸が交わるところを「原点」と呼ぶ
・ｘ軸は原点から右が正の数、左が負の数
・ｙ軸は原点から上が正の数、下が負の数

ｘ座標・ｙ座標とは

「ｘ座標」と「ｙ座標」とは何かというと、簡単に言ってしまうと住所みたいイメージ。

比例のグラフでは、ｘとｙの数値が決まると、それをグラフ上に点で表すんだけれど、その点の住所をはっきりさせるのが「座標」なんだ。

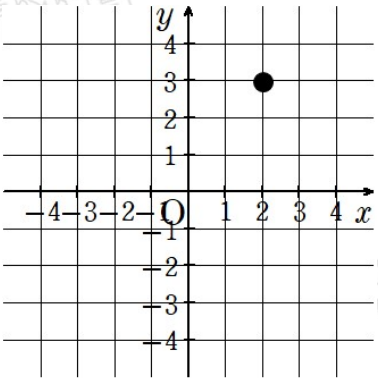

例えば、下の点を考えてみよう。この点の場所を説明するとき、ルールがないと、「ちょっと右らへん」とか「上から３こ目で右から２こ目」と言った感じで、人によってみんな違う説明になっちゃうよね。

では、「座標」はどういう仕組みなのか説明するよ。

この点の座標（住所）はどうやって表すのかな？

© 2019- ゆみねこの教科書

下の①～③の順番で座標を求めるよ。

①

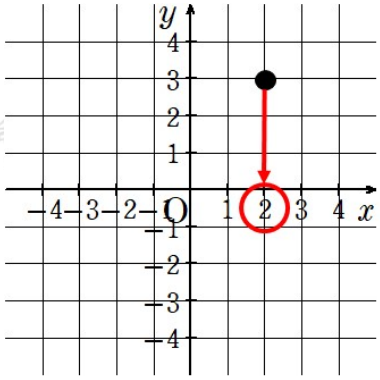

横の数直線（ｘ軸）の目盛りを見ると「２」
→ｘ座標が「２」

ｘ座標とｙ座礁の読み取り
②

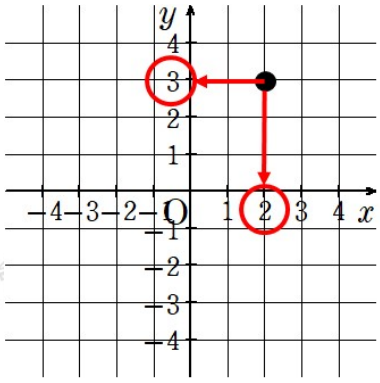

縦の数直線（ｙ軸）の目盛りを見ると「３」
→ｙ座標が「３」

ｘ座標とｙ座礁の読み取り
③座標は（ ｘの座標,ｙの座標 ）というように表すので、
　ｘ座標が２で、ｙ座標が３の場合は（２,３）と表す。

© 2019- ゆみねこの教科書

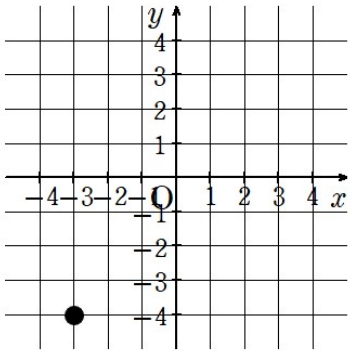

座標を読み取る練習②
同じやり方で下の点の座標を求めてみよう。

下の①～③の順番で座標を求めるよ。

①横の数直線（ｘ軸）の目盛りを見ると「－３」
→ｘ座標が「－３」

②縦の数直線（ｙ軸）の目盛りを見ると「－４」
→ｙ座標が「－４」

③座標は（－３,－４）と表す

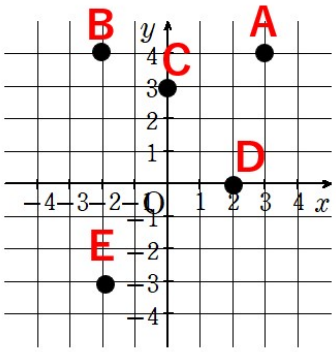

座標を読み取る練習③

次のA～Eの座標を読み取りましょう。

Ａ（３,４）Ｂ（－２,４）Ｃ（０,３）Ｄ（２,０）Ｅ（－２,－３）

© 2019- ゆみねこの教科書

座標や軸などの言葉の意味はわかったかな？
ではここから今回の本題、グラフの書き方を説明するよ。

表から比例のグラフを書くときに一番大切なことは座標を理解できているかだから、わからなかったら前にもどって復習をしよう。

表から比例のグラフを書いてみよう

次の表はｘとｙが比例の関係であることを表しているよ。
だってｘが２倍、３倍になると、ｙも２倍、３倍になっているからね。

x	−4	−3	−2	−1	0	1	2	3	4
y	−8	−6	−4	−2	0	2	4	6	8

では、この表から比例のグラフを書いてみよう。
表からグラフを書くときは、表を「縦のかたまり」で見ていくよ。
たとえば、「ｘが１のとき、ｙは２」になっているね。

x	−4	−3	−2	−1	0	1	2	3	4
y	−8	−6	−4	−2	0	2	4	6	8

ということは、この比例をグラフにすると、ｘが１のとき、ｙは２の場所に点がくるということなんだ。
座標（住所）で表すと、（１,２）になるね。

こうやって、表にあるｘとｙの数字を、縦のかたまりごとに全部座標で表してみるよ。

ｘ＝１のとき、ｙ＝２
→座標で表したら（１,２）

ｘ＝２のとき、ｙ＝４
→座標で表したら（２,４）

© 2019- ゆみねこの教科書

ｘ＝３のとき、ｙ＝６
→座標で表したら（３,６）

ｘ＝４のとき、ｙ＝８
→座標で表したら（４,８）

ｘ＝－１のとき、ｙ＝－２
→座標で表したら（－１,－２）

ｘ＝－２のとき、ｙ＝－４
→座標で表したら（－２,－４）

ｘ＝－３のとき、ｙ＝－６
→座標で表したら（－３,－６）

ｘ＝－４のとき、ｙ＝－８
→座標で表したら（－４,－８）

このことからグラフは次の点を通ることがわかるね。

（１,２）（２,４）（３,６）（４,８）（－１,－２）（－２,－４）（－３,－６）（－４,－８）

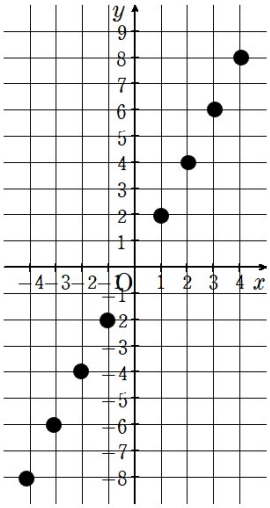

これらの点をグラフ上にとってみると次のようになるよ。

© 2019- ゆみねこの教科書

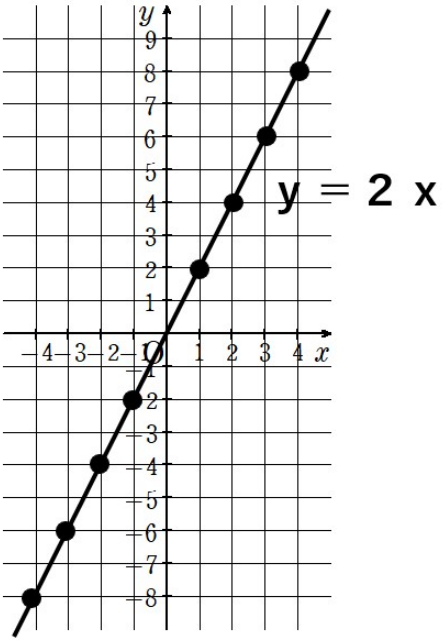

これらの点を定規で結ぼう。

これで、表から比例のグラフを書くことができたね。
すべての点をつなげると、直線になったね。

そう、比例のグラフは、「直線」になるんだ。
そしてその直線は、かならず「原点」を通るんだ。

この２つは、比例のグラフの特徴なので、覚えておいてね。

ところで、表から比例のグラフを書くのに、今回みたいに全部の点を座標にひとつひとつ書きこむのは、さすがに大変だよね。

そんな時、じつはこの「比例のグラフの特徴」が役に立つんだ。

比例のグラフはかならず「直線」になって、かならず「原点」を通るということは、ひとつだけ点を座標に書きこめば、あとはその点と原点をつなぐ直線を定規で引けば、グラフが書けてしまうんだよ。

© 2019- ゆみねこの教科書

表から比例のグラフを書く手順

・表を縦にみて、ｘとｙの値を読み取る。
　例：ｘ＝１のときｙ＝２
・読み取ったｘとｙの値をもとに座標に点を書きこむ。
　例：（１,２）に点を書きこむ
・書きこんだ点と、原点を通る直線を定規で引く。
　例：（１,２）と原点（０,０）を通る直線を定規で引く

式から比例のグラフを書いてみよう
それでは、今度は「比例の式」から比例のグラフを書く方法を説明するよ。

式から比例のグラフを書く方法
式から比例のグラフを書くには、「比例定数ａ」に注目しよう。

比例定数ってなんだったか覚えているかな？
比例定数っていうのは、比例の式ｙ＝ａｘの「ａ」のことだったね。

比例のグラフでは、ある点から右に１増えたら、上に比例定数だけ増えるという特徴があるよ。

「右に１増えたら、上に比例定数の分だけ増える」とは

「右に１増える」というのは、横軸はｘ軸だから、「ｘの値が１増える」ということになるよね。

そして「上に増える」というのは、縦軸の「ｙの値が増える」ということだよね。

比例の式はｙ＝ａｘだから、ｘが１増えるたびに、ｙがａ増える計算になるのも分かるかな？

なぜなら、ｘ＝１のとき、ｙはａだよね。
ｘ＝２のとき、ｙは２ａ（ｘが１増えると、ｙはａ増える）
ｘ＝３のとき、ｙは３ａ（ｘが１増えると、ｙはａ増える）

© 2019- ゆみねこの教科書

だから、「右（ｘ軸）に１増えると、上（ｙ軸）に比例定数の分だけ増える」というわけだよ。

この特徴を使うと、グラフがとてもかんたんに書けるんだ。

でも、どこからスタートすればいいだろう。
だって、まだどんな形のグラフかが分からないんだから、どこの位置を通るかなんてわからないよね。

だけど、「比例の式」が必ず通る場所が１つだけあったのを思い出してみて。
そう、「原点」だよ。

なので、書くスタート位置は原点にするんだ。

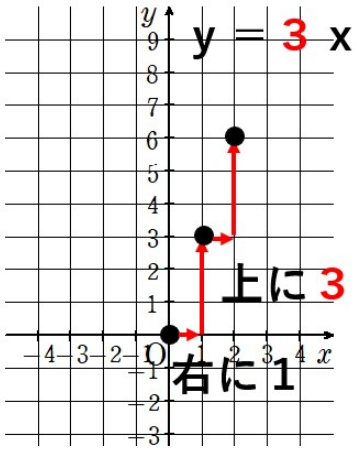

ｙ＝３ｘのグラフを書いてみよう
①比例定数を確認しよう。比例定数は「３」だよね。

②比例定数が３だから、「右に１増えたら、上に「３」だけ増える」ことになる。

③原点をスタートにして、右に１、上に「３」行ったところに点を打つ。

④③でとった点から、さらに右に１、上に「３」行ったところに点を打つ。

⑤同じような感じで点を打っていく。

あとはこの点をつなげばいいんだね。

© 2019- ゆみねこの教科書

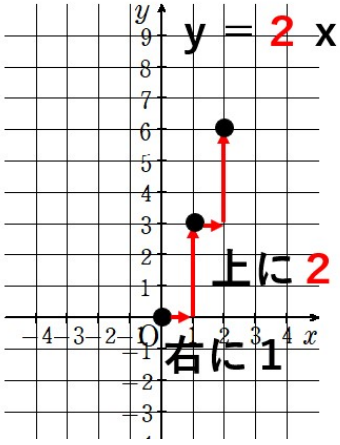

ｙ＝２ｘのグラフを書いてみよう

①比例定数は「２」だよね。

②右に１つ増えたら、上に「２」だけ増えるよね。

③原点スタートで、右に１、上に「２」行ったところに点を打つ。

④③でとった点から、右に１、上に「２」行ったところに点を打つ。

⑤同じような感じで点を打っていく。

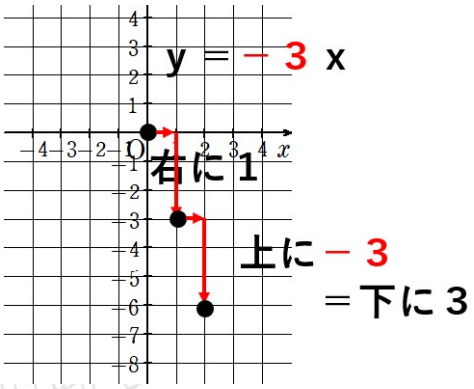

ｙ＝－３ｘのグラフを書いてみよう

①比例定数は「－３」だよね。

②右に１つ増えたら、上に「－３」だけ増える。

③原点スタートで、右に１、上に「－３」行ったところに点を打つ。

上に－３ということは、下に３行くという意味になるよ。

④③でとった点から、右に１、上に「－３」行ったところに点を打つ。

⑤同じような感じで点を打っていく。

© 2019- ゆみねこの教科書

式から比例のグラフを書くポイント

・比例定数に注目する
・原点から、右に１行ったとき、上に比例定数だけ行ったところに点を打つ。

比例の性質を確認しよう

比例の性質を確認する前に、比例のグラフを４つ書いてみよう。どんなことに気づくかな。

（問）次のグラフを書きなさい。

（１）ｙ＝４ｘ　（２）ｙ＝６ｘ　（３）ｙ＝－４ｘ　（４）ｙ＝－６ｘ

© 2019- ゆみねこの教科書

答えは次の通りだよ。できたかな。

（１）

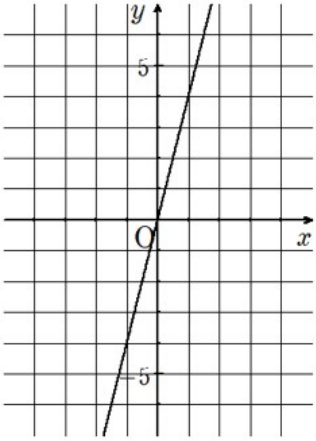

ｙ＝４ｘ（下の左側のグラフ）

（２）

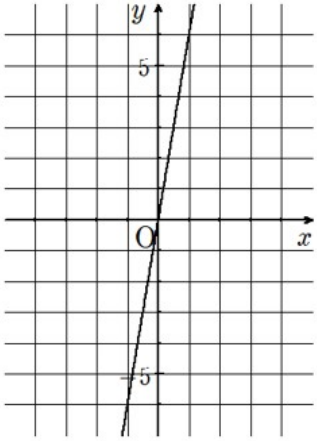

ｙ＝６ｘ（下の右側のグラフ）

（３）

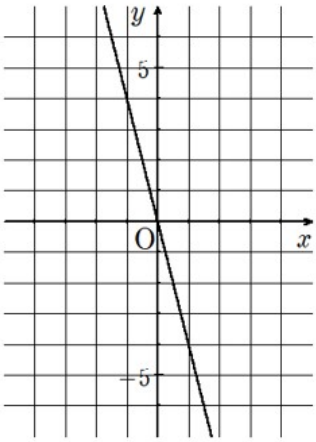

ｙ＝－４ｘ（下の左側のグラフ）

（４）

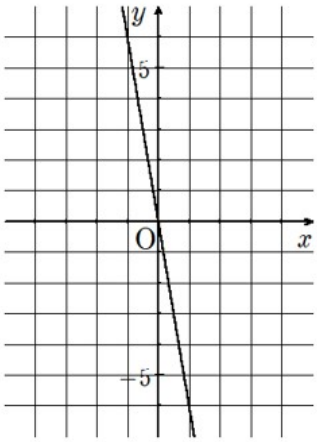

ｙ＝－６ｘ（下の右側のグラフ）

これらの４つのグラフを見て、比例のグラフのどんな性質に気が付くかな？

１つ目は必ず原点を通ること。これはもう説明したね。
２つ目は「比例定数の正負」で、グラフの形（向き）が変わってくること。

© 2019- ゆみねこの教科書

（１）（２）は比例定数が正になっていて、グラフの形は「右上がり」だね。

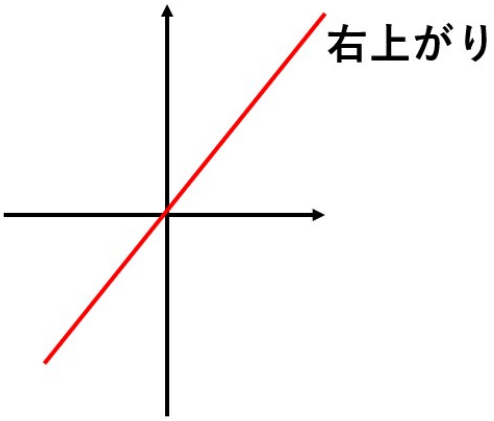

一方（３）（４）は比例定数が負になっていて、グラフの形は「右下がり」だね。

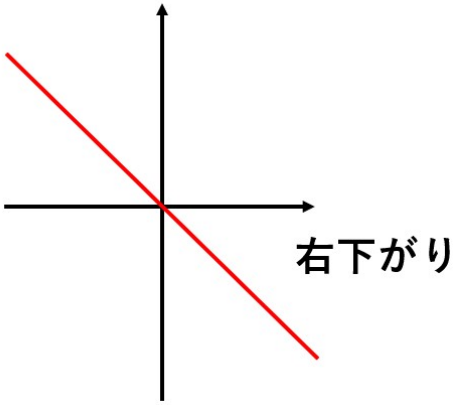

この性質も、かならず覚えておいてね。

© 2019- ゆみねこの教科書

比例定数が分数の式のグラフの書き方

y＝２ｘやｙ＝－３ｘのようなグラフは書けるようになったね。
では、ｙ＝$\frac{1}{3}$ｘのグラフはどう書けばいいかかわかるかな？

さっきと同じように考えると、

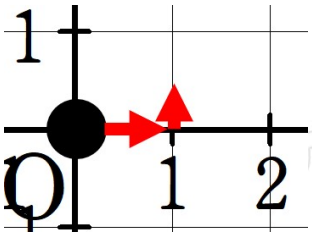

比例定数は$\frac{1}{3}$だから、原点から右に１、上に$\frac{1}{3}$行ったところに点を打てばいいことになるよね。

でも上に$\frac{1}{3}$といっても、目盛りがないから点が打てないよね。
比例定数が分数の時は次のやり方でやるといいよ。

比例定数が分数の場合は、分母の分、右に動いて、分子の分、上に動く

右に１だと、上に$\frac{1}{3}$になる（打てない）
右に２だったら、上に$\frac{1}{3}$×２＝$\frac{2}{3}$になる（打てない）
右に３だったら、上に$\frac{1}{3}$×３＝１（これなら打てる！）

原点から右に３、上に１行ったところに点を打っていけばいいね。

では、比例定数が分数の問題に挑戦してみよう。

© 2019- ゆみねこの教科書

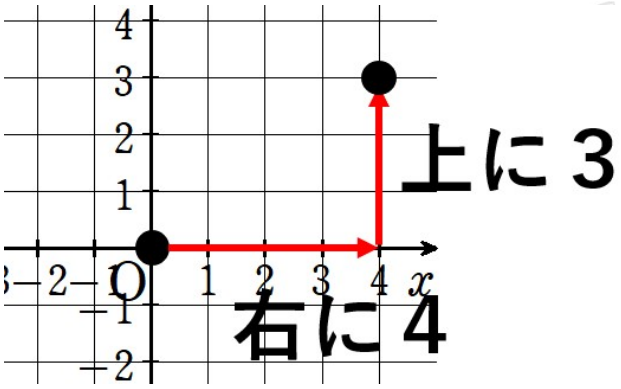

$y=\frac{3}{4}x$のグラフを書こう

比例定数は$\frac{3}{4}$だから、右に１、上に３４だけれど、目盛りがないから点が打てないね。

右に１、上に$\frac{3}{4}$（打てない）

右に２だったら、上に$\frac{3}{4}\times 2=\frac{3}{2}$（打てない）

右に３だったら、上に$\frac{3}{4}\times 3=\frac{9}{4}$（打てない）

右に４だったら、上に$\frac{3}{4}\times 4=3$（これなら打てる！）

$y=-\frac{3}{4}x$のグラフを書こう

右に１、上に$-\frac{3}{4}$（打てない）

右に２だったら、上に$-\frac{3}{4}\times 2=-\frac{2}{3}$（打てない）

右に３だったら、上に$-\frac{3}{4}\times 3=-\frac{4}{9}$（打てない）

右に４だったら、上に$-\frac{3}{4}\times 4=-3$（これなら打てる！）

原点から右に４、上に－３行ったところに点を打っていけばいいね。上に－３ということは、下に３行くってことだね。

やっぱり、比例定数が分数の時は、「右に分母の数行って、上に分子の数行けばいい」んだね。

© 2019- ゆみねこの教科書

【裏ワザ】比例定数が分数のとき、グラフを速く書く方法まとめ

・比例定数の分母の数の分だけ、「右」に行って点を打つ。
・比例定数の分子の数の分だけ、「上」に行って点を打つ。

ゆみねこの教科書

© 2019- ゆみねこの教科書