「拡大図と縮図」とは？
拡大図と縮図の特徴と条件（練習問題）

拡大図とは

普段生活しているときに「拡大（かくだい）」という言葉を聞いたことはあるかな？
何かをコピーするときに「見えにくいから少し拡大しよう」とか、
地図が見えにくいときに「この部分だけ拡大してみよう」とかいうように使われたりするよね。

あと、車のカーナビやグーグルマップなどで「拡大ボタン」とかあるよね。

「拡大」とは、「ひろげて大きくする」ことだよ。

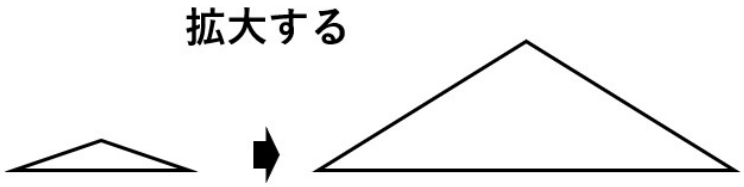

下のような感じのイメージだね。

拡大した図のことを「拡大図（かくだいず）」というよ。

「なんだ！簡単じゃん」と思うかもしれないけれど、ここからが重要。
中学３年生でも出てくる内容だからしっかり理解しておこうね。

© 2019- ゆみねこの教科書

拡大図とは「形を変えないで大きくした図」

「拡大図」とは、かんたんに言うと「拡大した図のこと」なんだけれど、教科書ではもっとこまかく「形を変えないで大きくした図」と書いてあるよ。
つまり、拡大図は形が変わってしまってはいけないんだね。

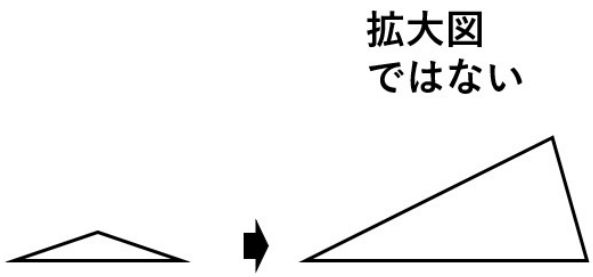

たとえば、下の図は、大きくなっていはいるけれど、もとの図とは形が変わってしまっているから拡大図とは言えないということだよ。

拡大図とは

形を変えないで大きくした図
→大きくなっていても、形が変わってしまっては「拡大図」ではない。

拡大図の特徴

拡大図は「形を変えないで大きくした図」ということだけれど、「形を変えない」ってどういうことだろう？

拡大図の特徴について学習すると、「形を変えない」とはどういうことかがわかるよ。

© 2019- ゆみねこの教科書

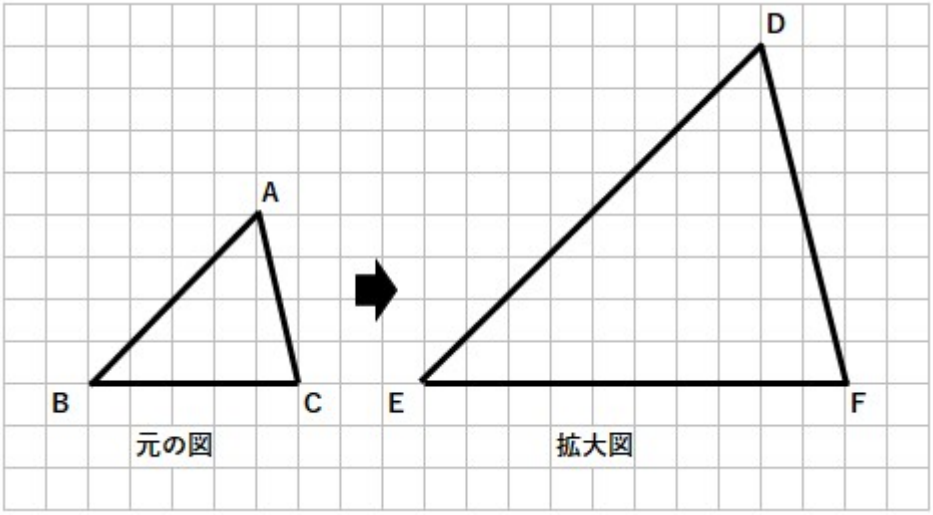

たとえば次のような２つの図形を考えてみよう。

結論からいうと、この２つの図形は形が同じで、△DEFは、△ABCの拡大図といえるよ。
なぜこの２つの三角形は「形が変わらない」といえるのか、この△DEFと△ABCをくらべて、拡大図にはどんな特徴があるか考えてみよう。

ポイントは、対応する角の大きさと辺の長さだよ。

拡大図の特徴

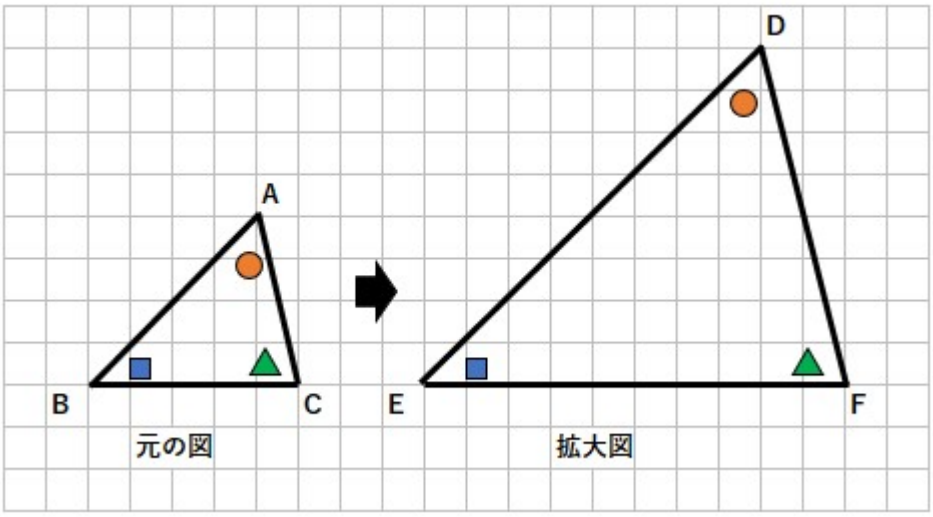

・対応する角の大きさが等しい
　（拡大したら重なる角の大きさが等しい）

© 2019- ゆみねこの教科書

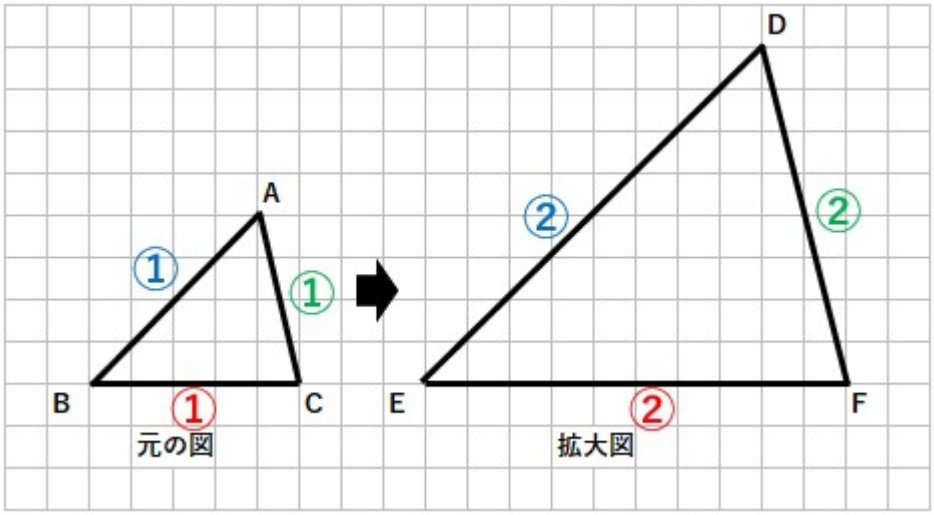

・対応する辺の長さの比はすべて等しい
（拡大したら重なる辺の長さの比が等しい）
AB：DE＝１：２
BC：EF＝１：２
AC：DF＝１：２

→すべての辺の長さが２倍になっているよね。

拡大図の特徴はわかったかな？
拡大図には、

・対応する角の大きさが等しい
・対応する辺の長さの比がすべて等しい

という特徴があるんだね。
つまり、この２つの特徴が当てはまることが「形が変わらない」ということ。この２つの特徴が当てはまれば「拡大図」と呼べるんだね。

© 2019- ゆみねこの教科書

拡大図の問題

それでは拡大図の特徴に注目して、問題をといてみよう。

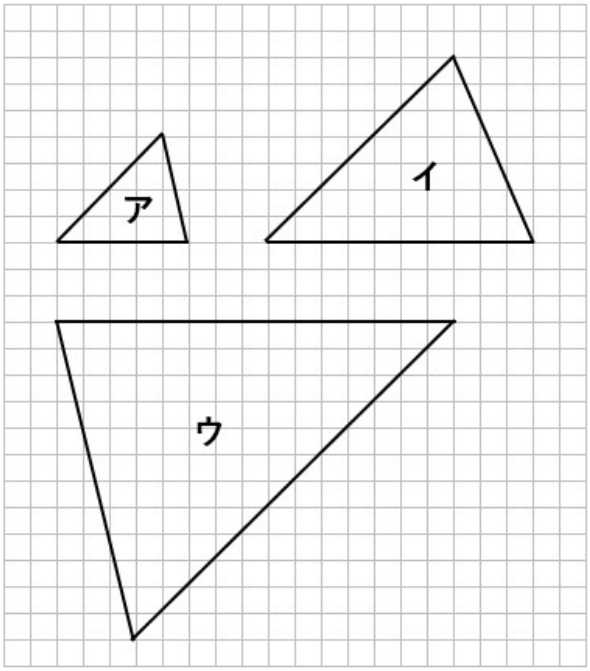

次の中でアの拡大図はどれか？

拡大図は「形を変えないで大きくした図」だけれど、イもウも、ぱっと見ではアと同じ形のように見えるね。
そういうときは、拡大図の特徴を思い出してみよう。
イとウがそれぞれ、拡大図の特徴に当てはまるかを確認するよ。

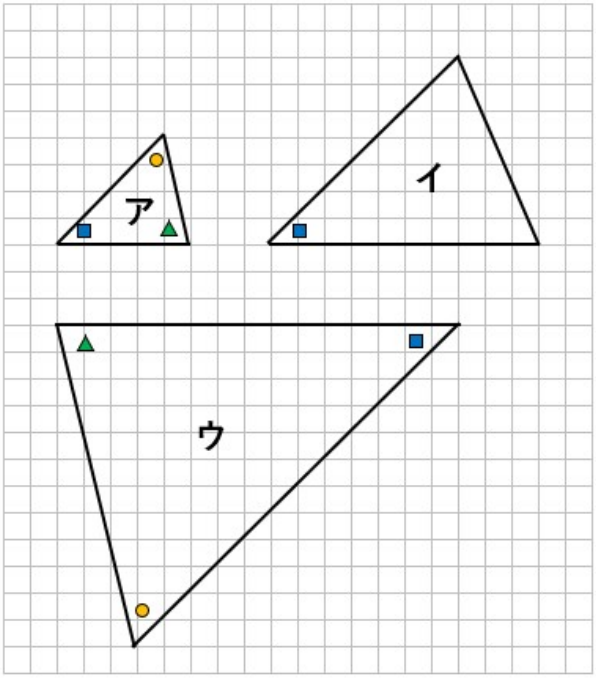

・対応する角の大きさが等しいかどうか

角度を確認した結果、アとウはすべての対応する角の大きさが等しいけど、
イは１つしか等しくないことがわかるよ
→なので、イは拡大図ではないね。

© 2019- ゆみねこの教科書

対応する辺の長さの比はすべて等しいかどうか

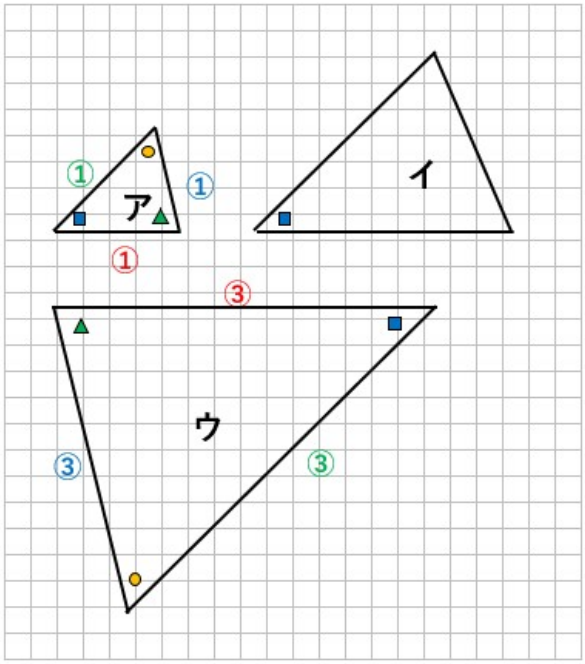

アとウの対応する辺を比べると、すべての辺の長さの比が１：３になっているよ。

対応する全ての角の大きさが等しくて、対応する全ての辺の比がひとしいので、アの拡大図はウだということがわかったね。

© 2019- ゆみねこの教科書

縮図とは

拡大図とは、形を変えずに大きくした図のことだったね。
拡大図とは逆に、「形を変えずに小さくした図」のことを「縮図（しゅくず）」というよ。

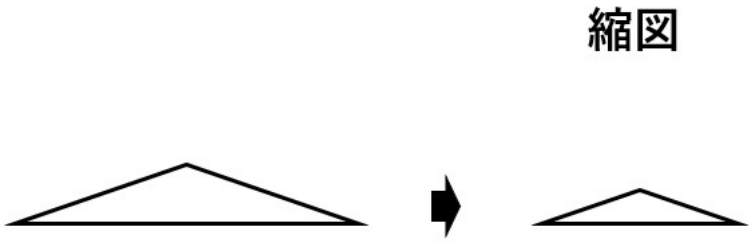

縮図のイメージは次の通り

「拡大図」とちがって、「縮小図」とは言わないので注意しよう。

縮図とは 形を変えずに小さくした図のこと ※「縮小図」と言わないように注意しよう！

© 2019- ゆみねこの教科書

縮図の特徴

縮図も、「形を変えないで」という条件があったよね。
なので、縮図の特徴はも拡大図と同じで次の通りだよ。

縮図の特徴

・対応する角の大きさが等しい
（縮小したら重なる角の大きさが等しい）

・対応する辺の長さの比はすべて等しい
（縮小したら重なる辺の長さの比が等しい）

縮図の問題

それでは縮図の問題にも挑戦してみよう。

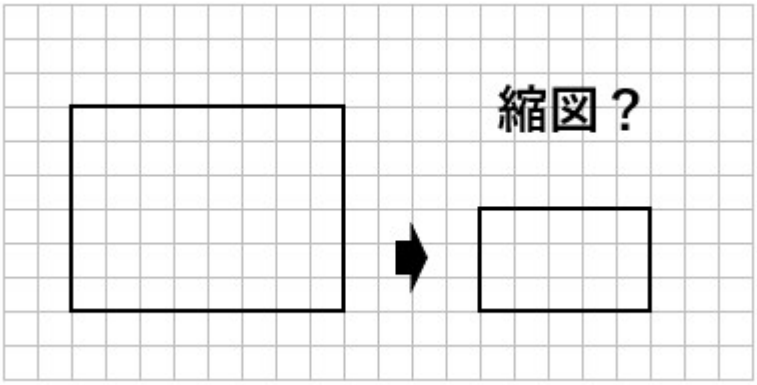

右の長方形は、左の長方形の縮図といえるだろうか？

答えは、「縮図とは言えない」よ。
縮図の特徴を思い出してみよう。

© 2019- ゆみねこの教科書

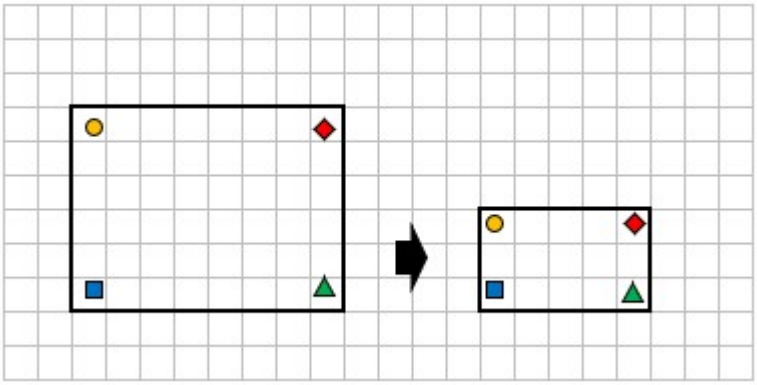

・対応する角の大きさが等しいかどうか

→長方形は４つの角度が９０度だから、角の大きさは等しいよね。
ひとつ目の特徴はクリアしたね。

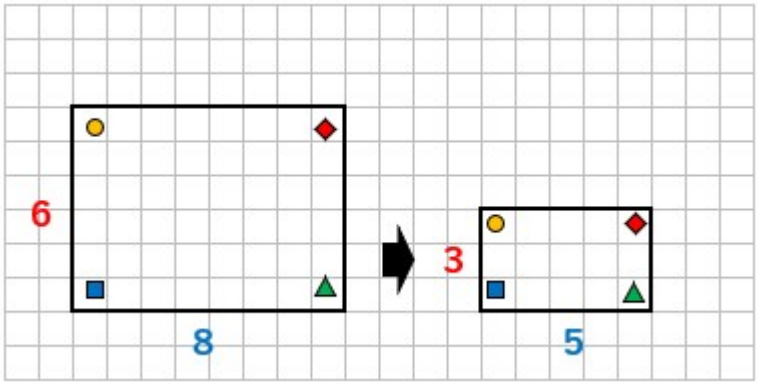

・対応する辺の長さの比はすべて等しいかどうか

縦の長さだけみると、６と３で２：１になっているんだけれど
横の長さが８と５だから、２：１になっていないね。
だから、縮図とはいえないよ。

拡大図も、縮図も、２つの特徴両方をクリアしないといけないことに注意しようね。

© 2019- ゆみねこの教科書

拡大図と縮図の練習問題

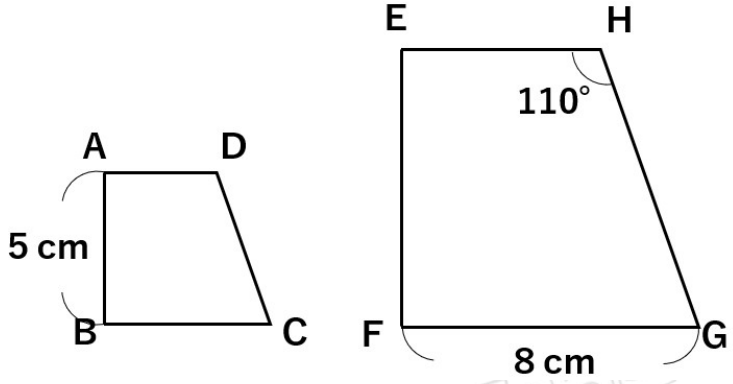

下の四角形EFGHは、四角形ABCDの２倍の拡大図である

（１）辺EFの長さを求めなさい。

（２）辺BCの長さを求めなさい。

（３）角Dの大きさを求めなさい。

（１）１０cm
２倍の拡大図ということは、すべての辺の比が１：２になるということだから、辺ABの長さを２倍したら、辺EFになるよ。
５×２＝１０

（２）４cm
２倍の拡大図ということは、すべての辺の比が１：２になるということだから、辺FGの長さを２で割ったら、辺BCになるよ。
８÷２＝４

（３）１１０°
拡大図は対応する角の大きさは等しくなるよね。
角Dと対応するのは角Hだから１１０°だということがわかるよ。

© 2019- ゆみねこの教科書

拡大図と縮図のまとめ

拡大図と縮図は、
元の図形の形を変えずに、大きくしたり小さくした図形のこと。
縮小図とは言わないようにしよう。

拡大図や縮図は
中学３年生の「相似（そうじ）」という単元で再び登場するから
今のうちにマスターしておこう。

拡大図と縮図の特徴は次の通りだよ。

拡大図と縮図の特徴

・対応する角の大きさが等しい

・対応する辺の長さの比はすべて等しい

© 2019- ゆみねこの教科書